ESCUELA RURAL LOS PELLINES PUYEHUE

www.escuelalospellines.cl

GUIA Nº 5

MATEMATICA

ASIGNATURA:	MATEMATICA	**CURSO:**	1º AÑO	**DOCENTE:**	ANA P. NEICUL Ñ.
ALUMNO:				**FECHA:**	SEMANA 12 al 16/04 DE 2021

LOS NUMEROS HASTA EL 10

Esta semana se va a trabajar con el número **4,** el que tiene cuatro elemento.

Y vamos a contar hasta el 10.

Actividad 1

Contar los números del 0 al 10.

4

Uno 1	Dos 2	Tres 3	Cuatro 4	Cinco 5
Seis 6	Siete 7	Ocho 8	Nueve 9	Diez 10

Actividad 2

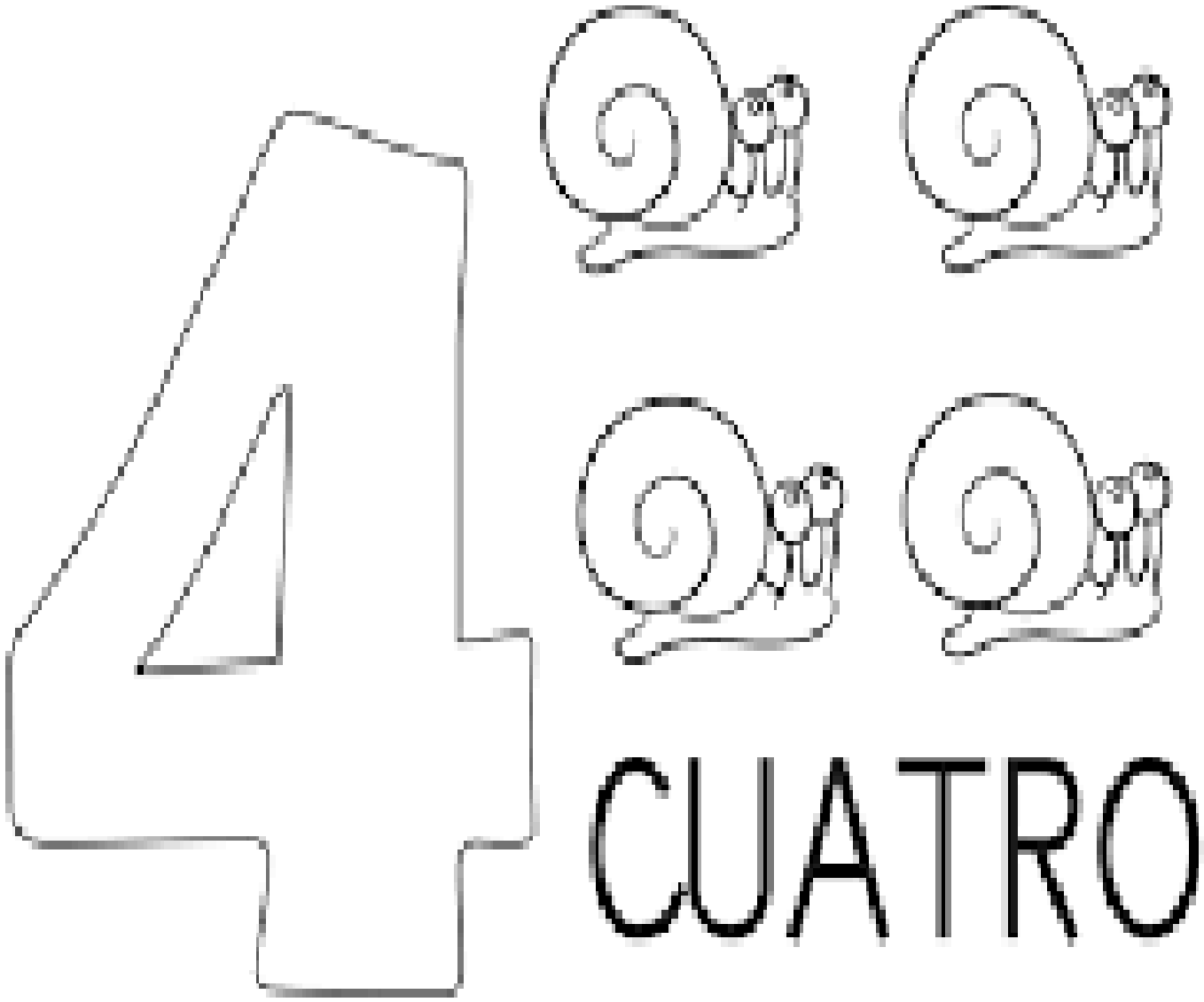

Pinta el número y las imágenes.

Actividad 3

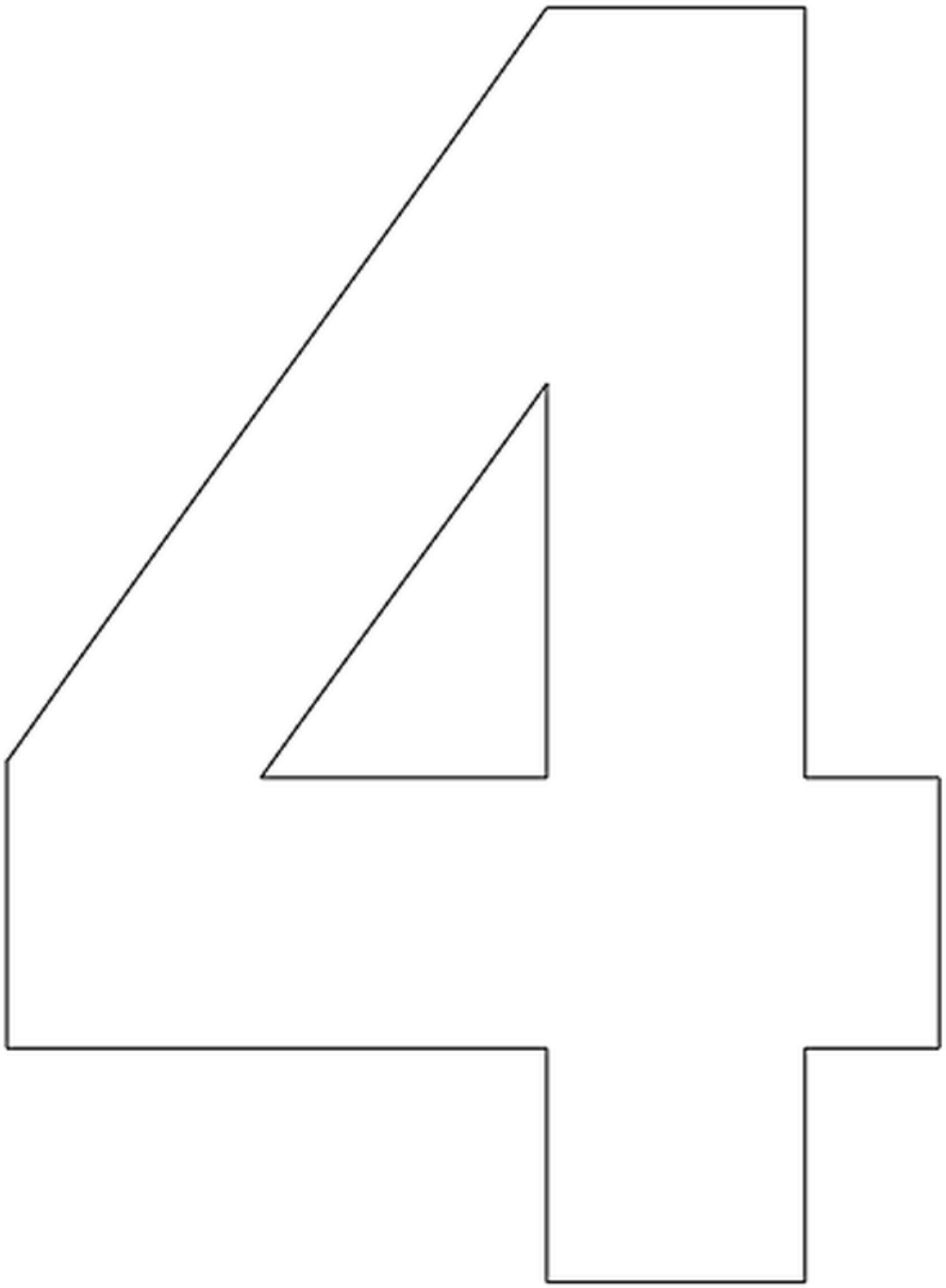

Recorta letras en diarios o revistas para pegar y rellena el número.

Actividad 4

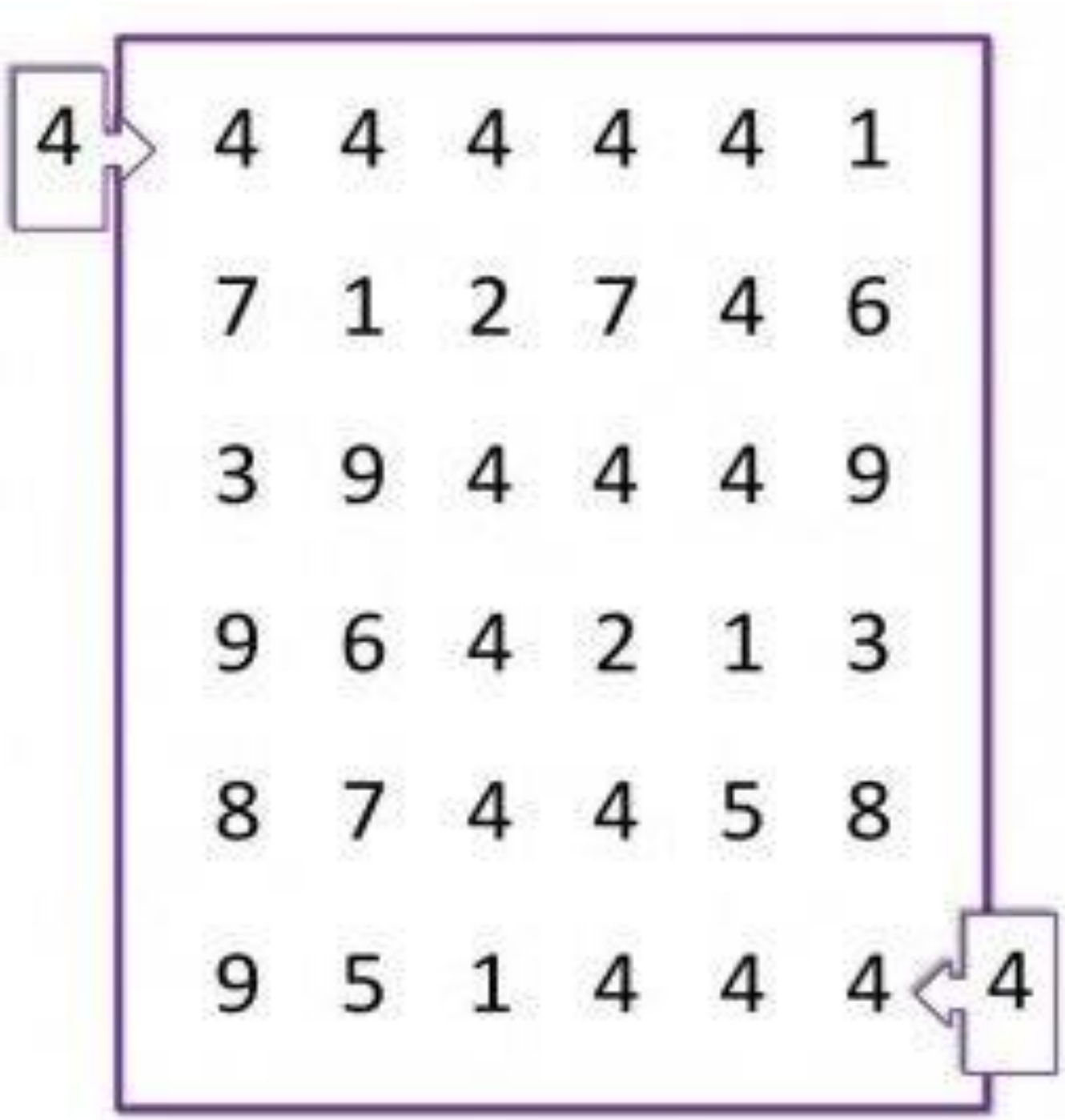

El número 4 laberinto

Con tu lápiz recorre el laberinto siguiendo el número 4.

Actividad 5

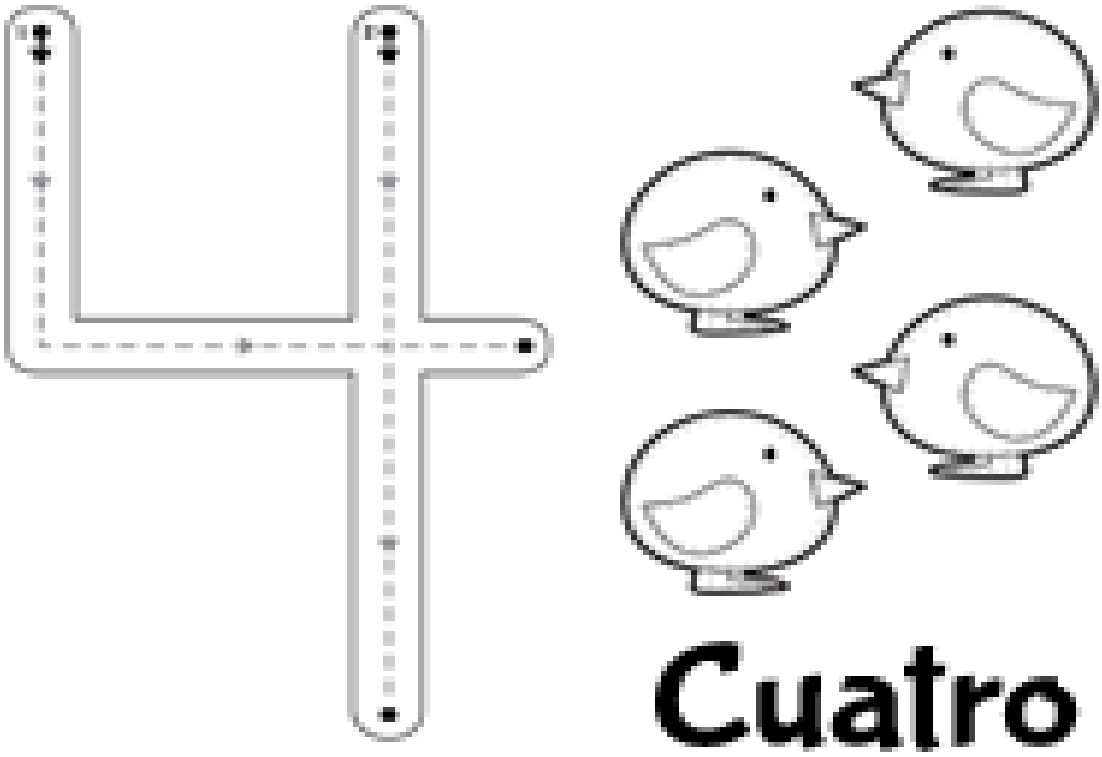

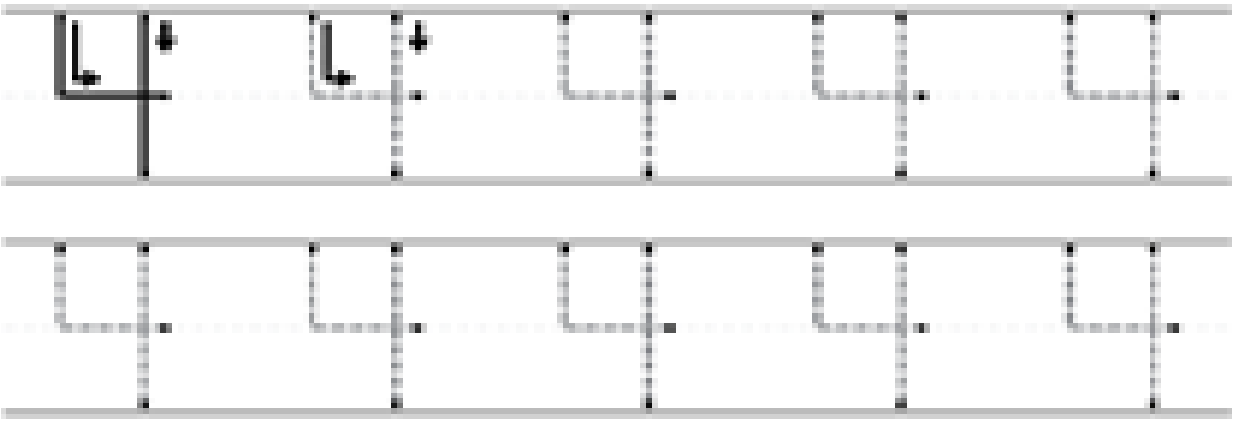

Repasa los números con tu lápiz y pinta las imágenes.

Actividad 6

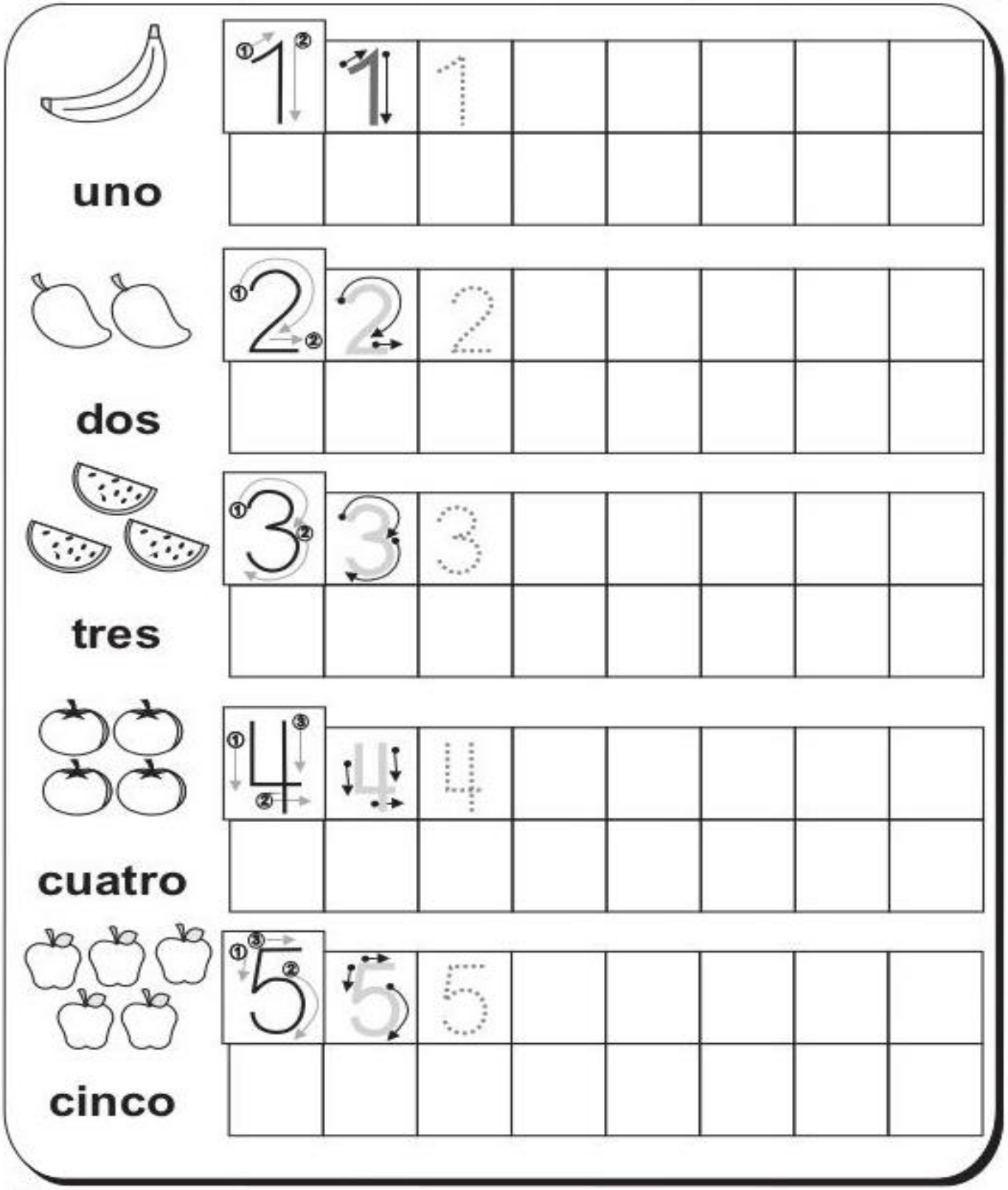

Escribe los números del 1 al 5.

Actividad 7

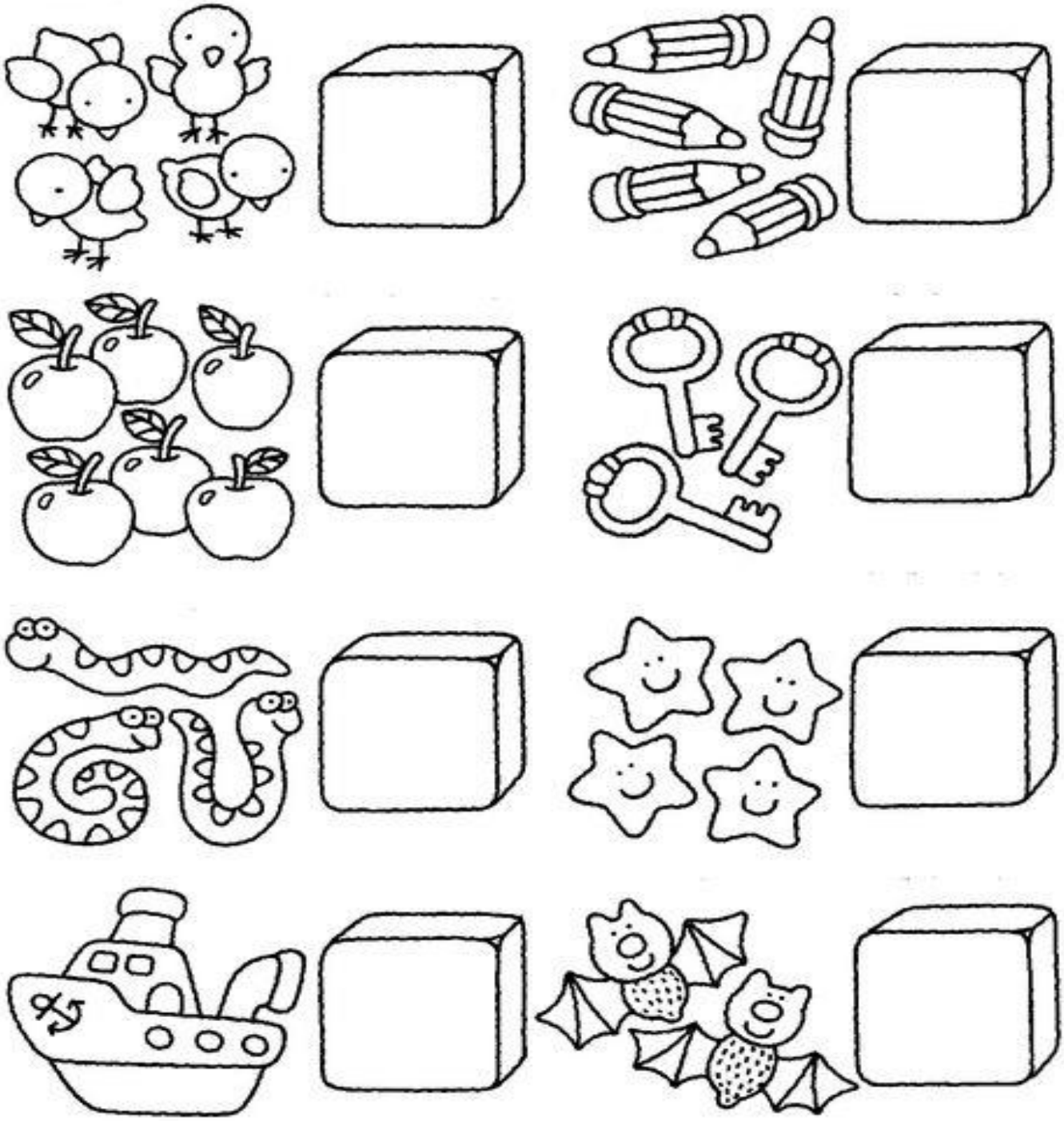

¡A CONTAR!

- DIBUJA EN CADA DADO TANTOS PUNTOS COMO ELEMENTOS TIENE A SU LADO.
- DEBAJO DE CADA DADO ESCRIBE EL NÚMERO CORRESPONDIENTE.
- COLOREA DE ROJO EL DADO CON MÁS PUNTOS Y DE AZUL EL QUE TIENE MENOS.

Actividad 8

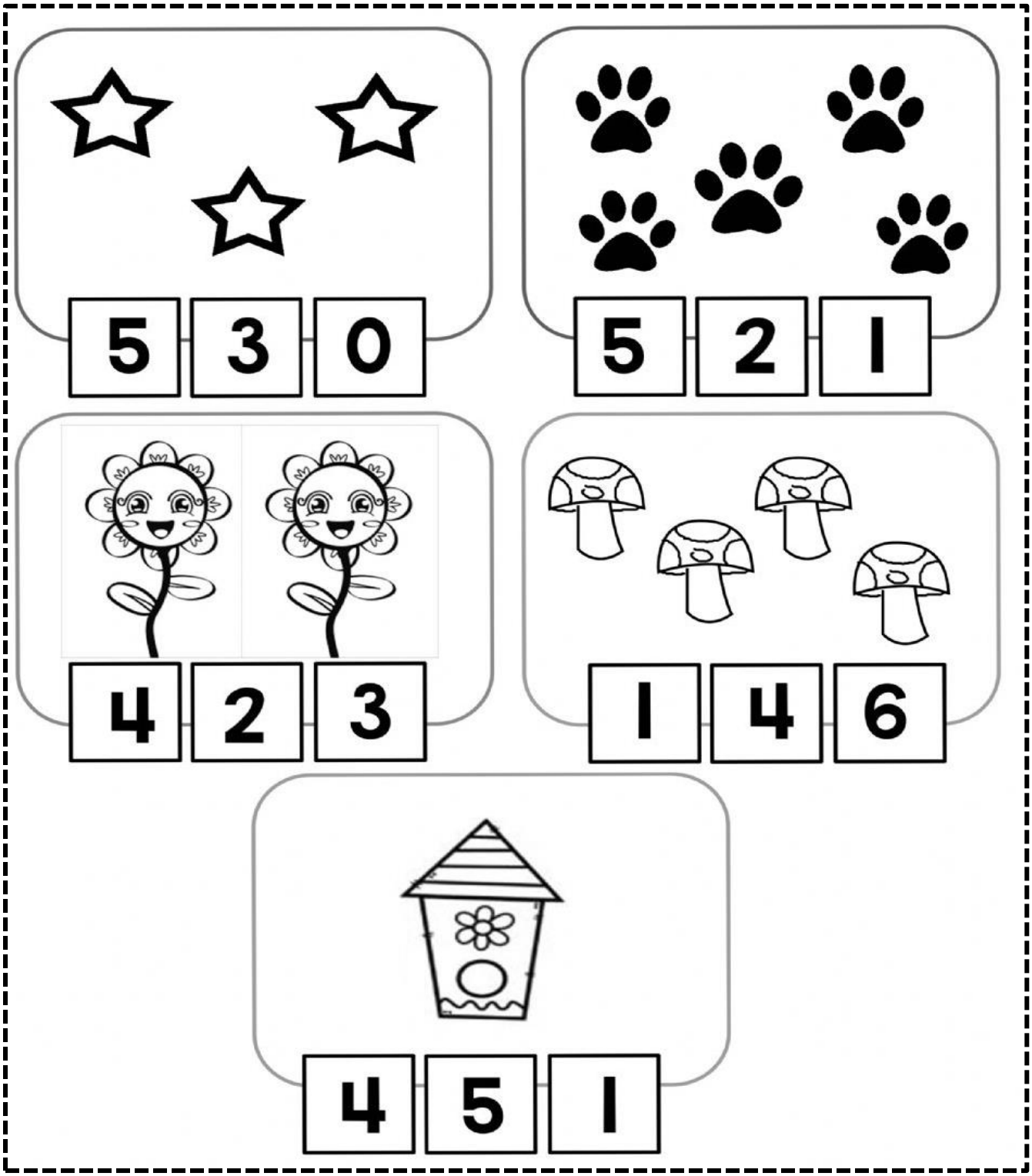

Cuenta las imágenes y selecciona el número que corresponda a la cantidad de cada conjunto y pinta.

Actividad 9

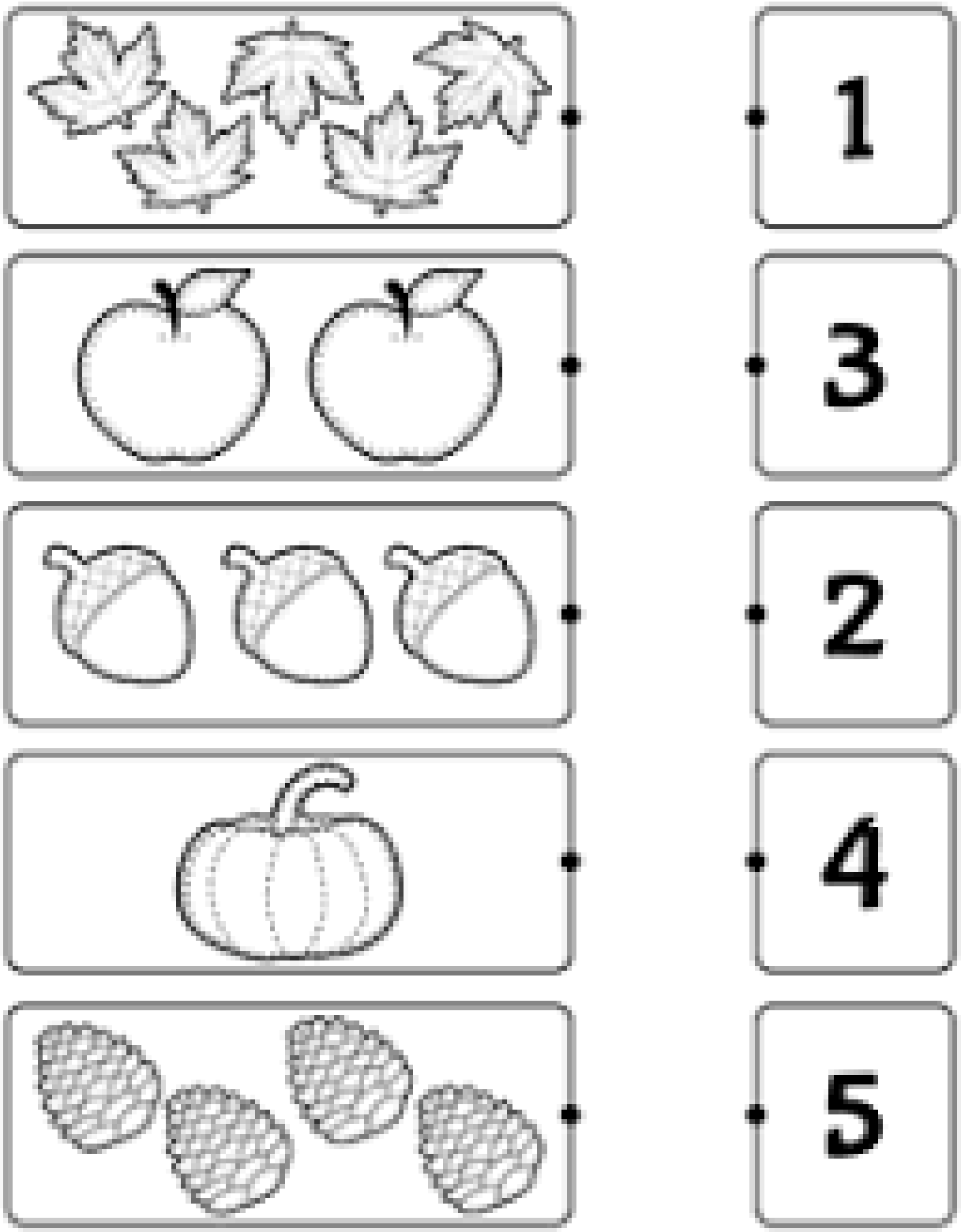

Cuenta las imágenes y une con el número que corresponde.

Actividad 10

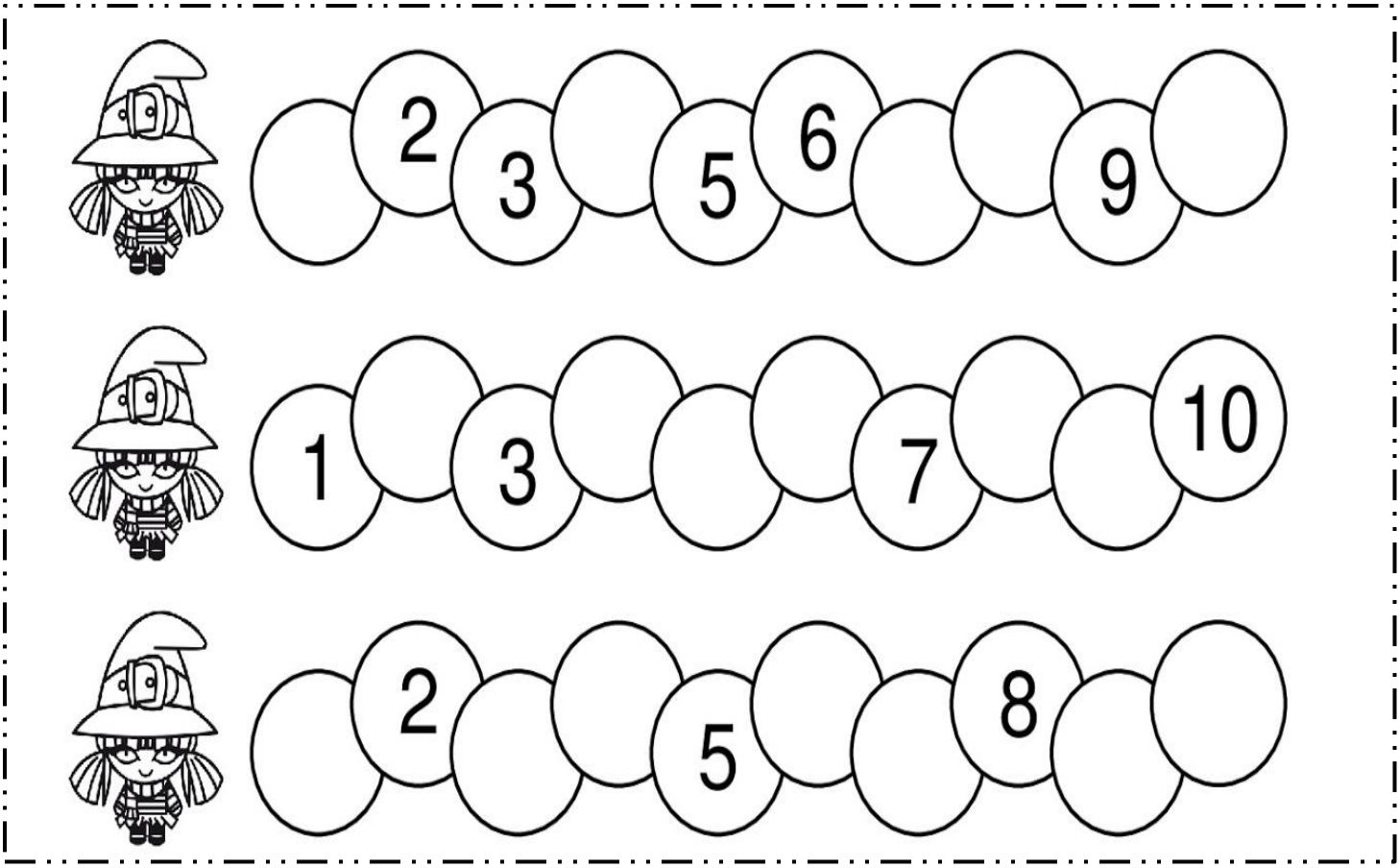

DESAPARECIERON ALGUNOS NUMEROS…

Escribe el número que falta en los espacios vacíos.

1	**2**	**3**	**4**	**5**	**6**	**7**	**8**	**9**	**10**

Actividad 11

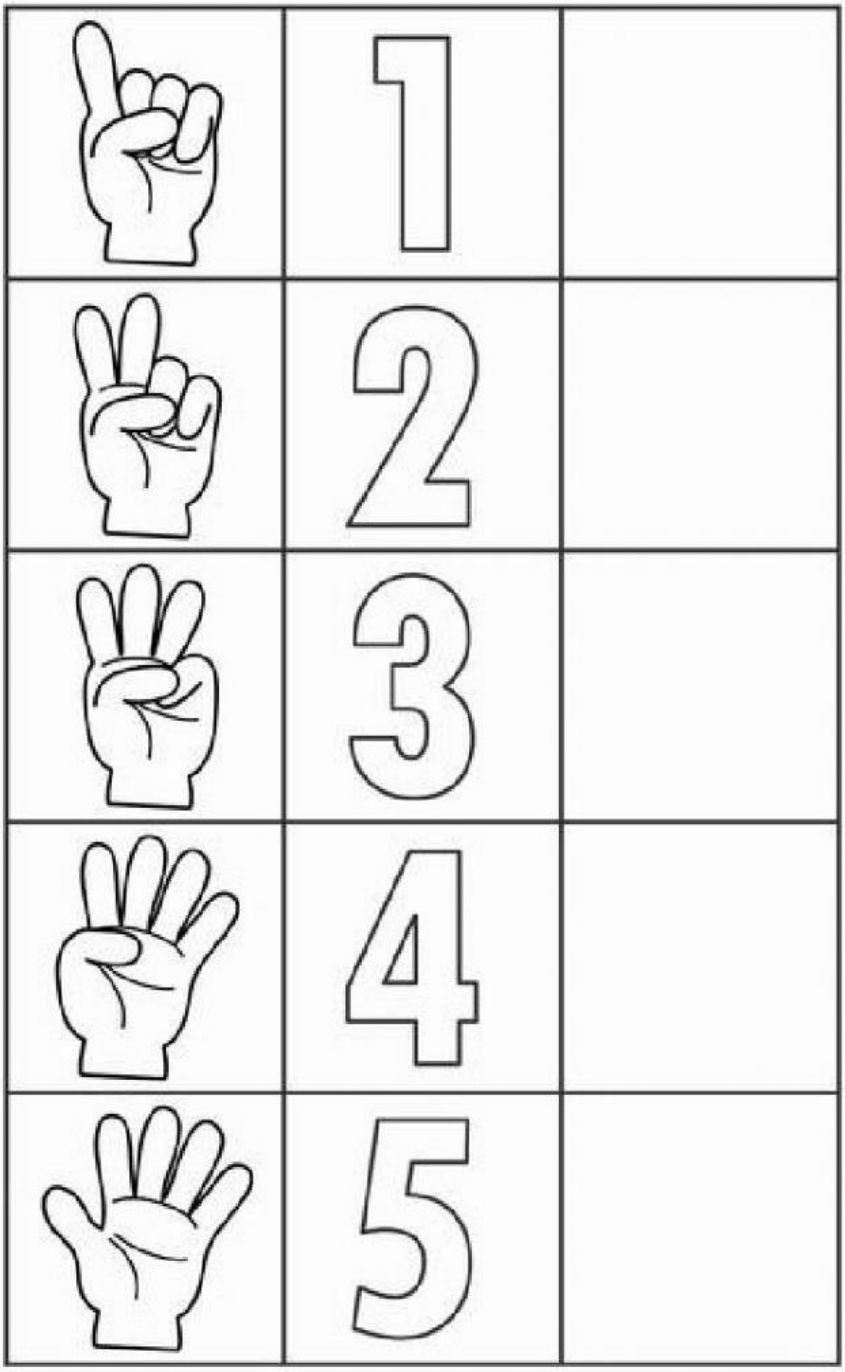

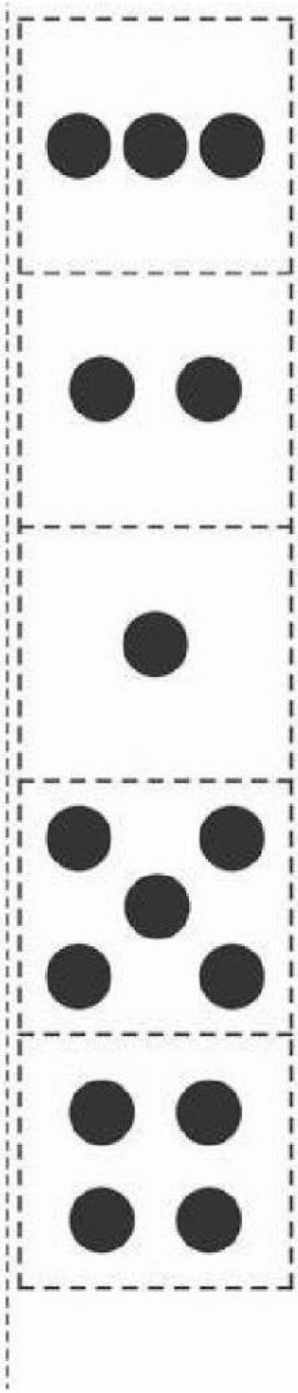

Cuenta recorta y pega de acuerdo al número dado. Colorea los números y las manos.