ESCUELA RURAL LOS PELLINES PUYEHUE

www.escuelalospellines.cl

GUIA Nº 4

MATEMATICA

ASIGNATURA:	MATEMATICA	**CURSO:**	1º AÑO	**DOCENTE:**	ANA P. NEICUL Ñ.
ALUMNO:				**FECHA:**	SEMANA 05 al 09/04 DE 2021

Objetivo(s) de la Clase: Reconocer e identificar los números hasta 10.

LOS NUMEROS HASTA EL 10

Esta semana se va a trabajar con el número **3,** el que tiene tres elemento.

Y vamos a contar hasta el 10.

Actividad 1

Contar los números del 0 al 10.

3

Uno 1	Dos 2	Tres 3	Cuatro 4	Cinco 5
Seis 6	Siete 7	Ocho 8	Nueve 9	Diez 10

Actividad 2

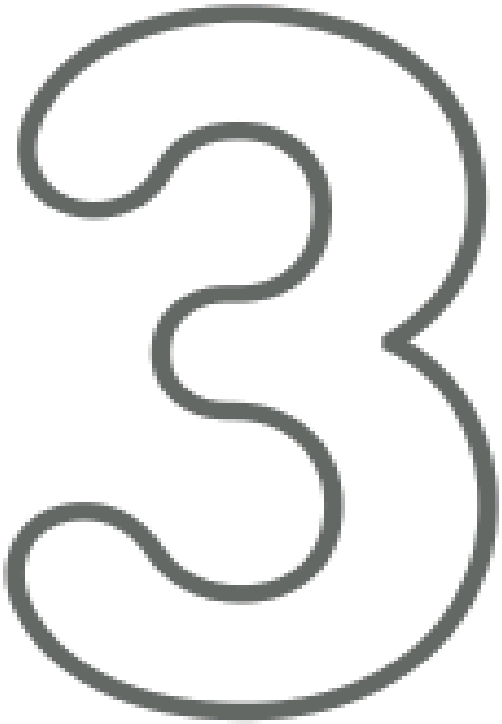

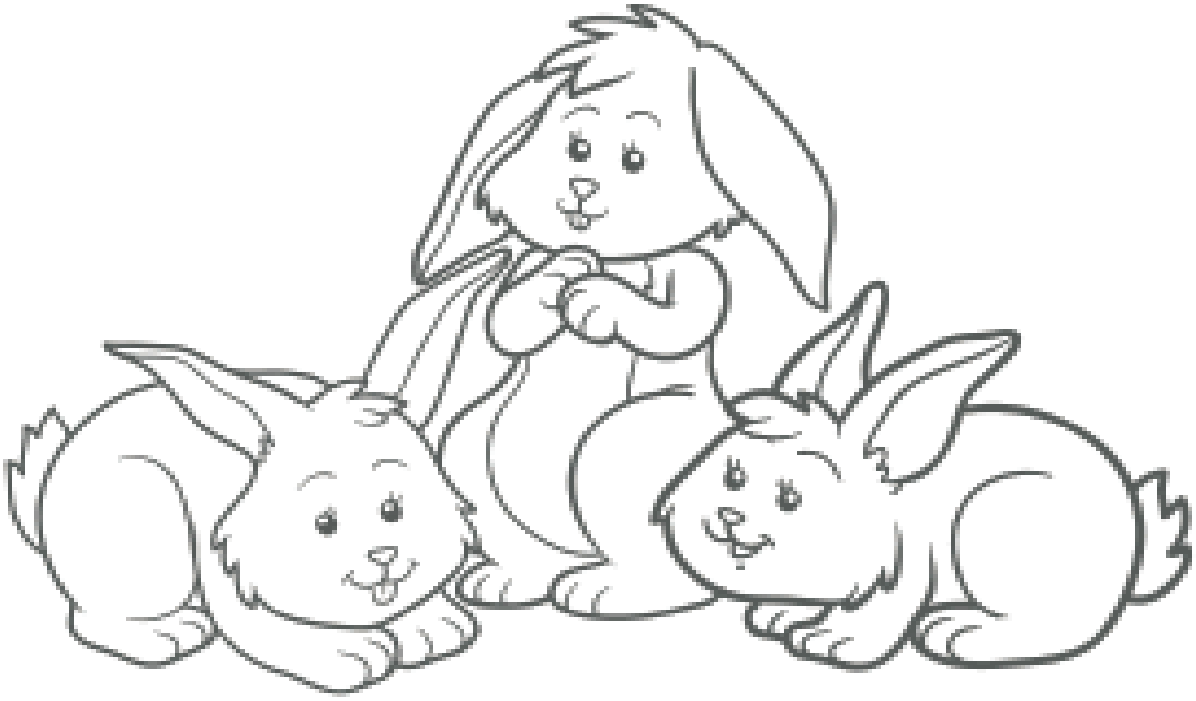

Colorea el número y las imágenes.

Actividad 4

Encierra en un círculo los números 3.

1	3	2	2	1	3
2	3	1	2	3	1
1	2	3	1	2	3
3	1	2	3	1	2

Actividad 5

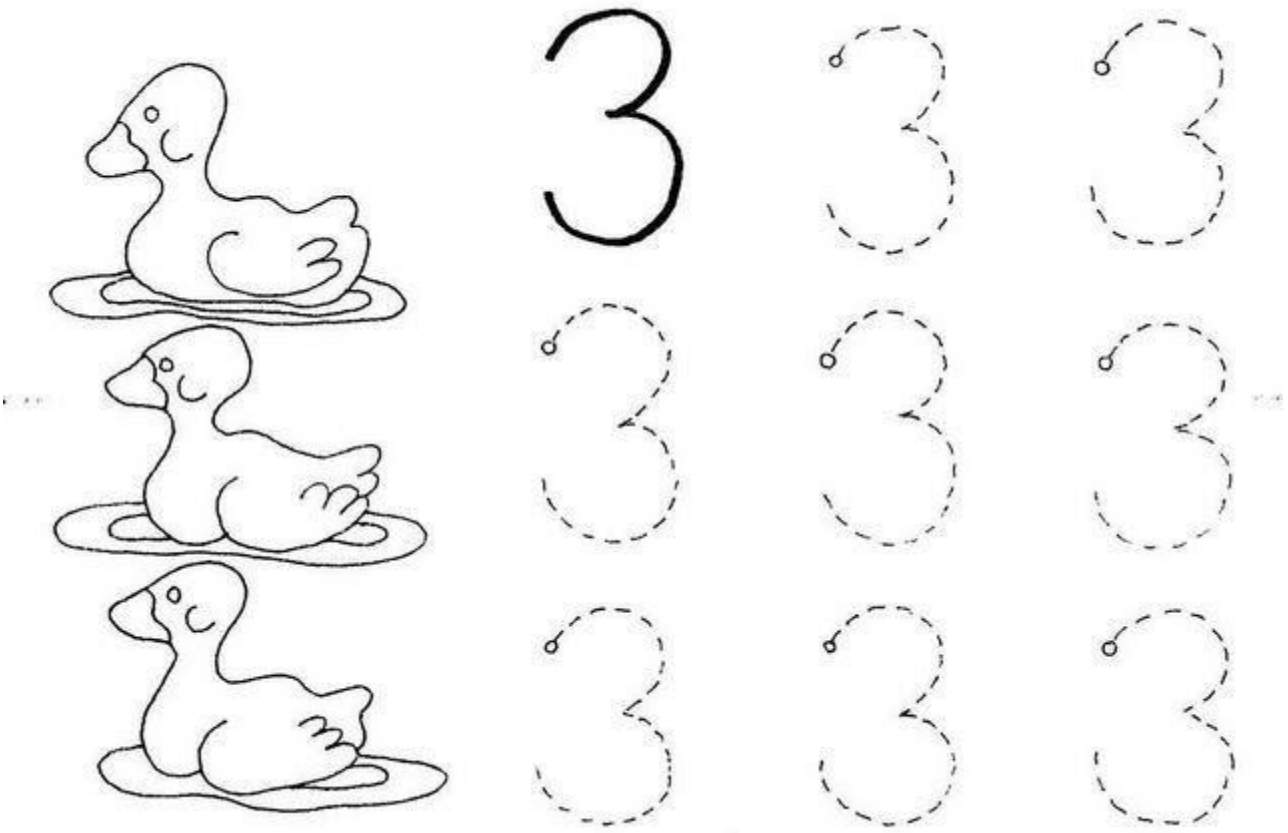

Repasa con un lápiz el número 3.

Actividad 6

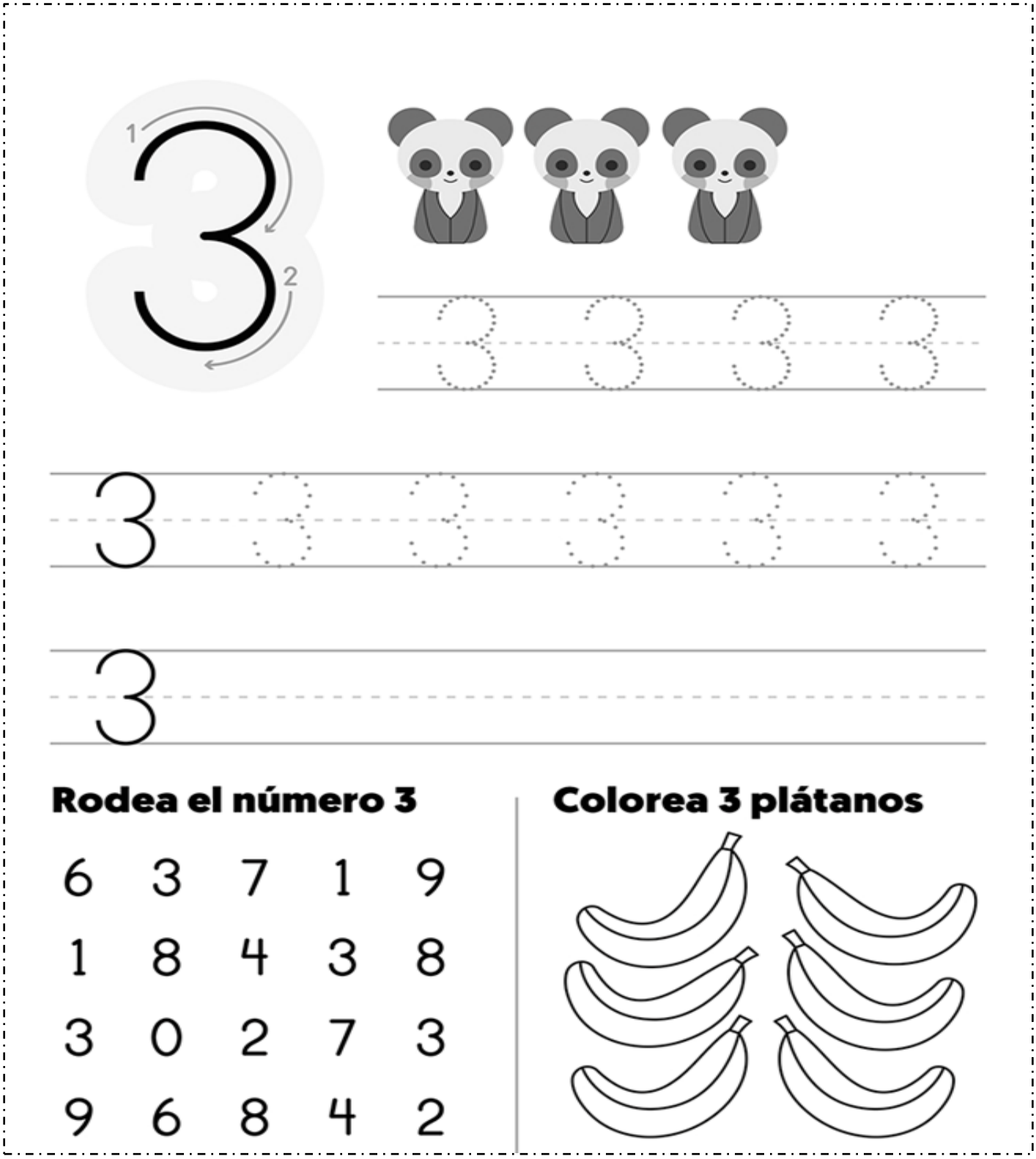

Trabajando con el número 3.

Actividad 7

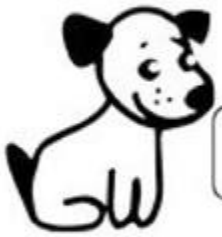

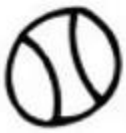

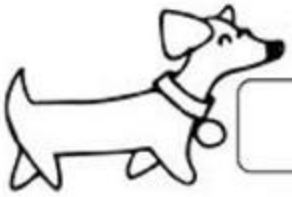

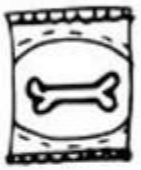

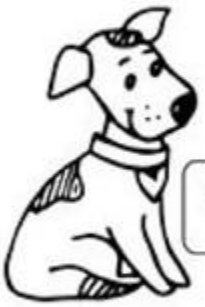

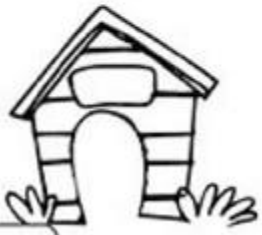

Completa la secuencia numérica.

1 2 3 4 5 6 7 8 9 10

1 ☐
☐
☐ 5 ☐ 7 ☐
9 ☐

☐ 2
☐
4 ☐ 6 ☐ 8
☐ 10

1 ☐
☐
☐ ☐ ☐ ☐ ☐
☐ 10

Actividad 8

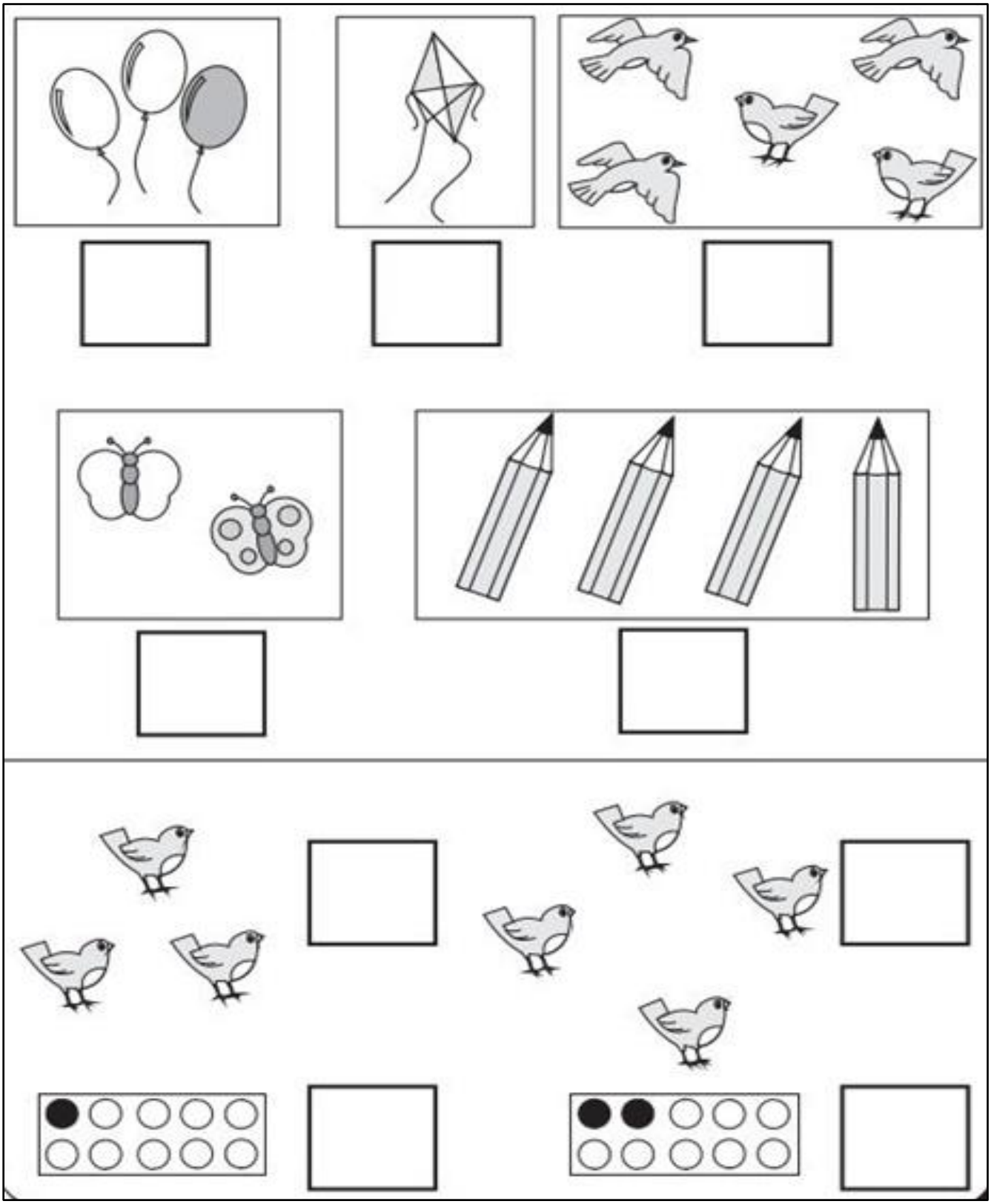

Cuenta las imágenes y escribe el número que corresponda en el cuadrado

Actividad 9

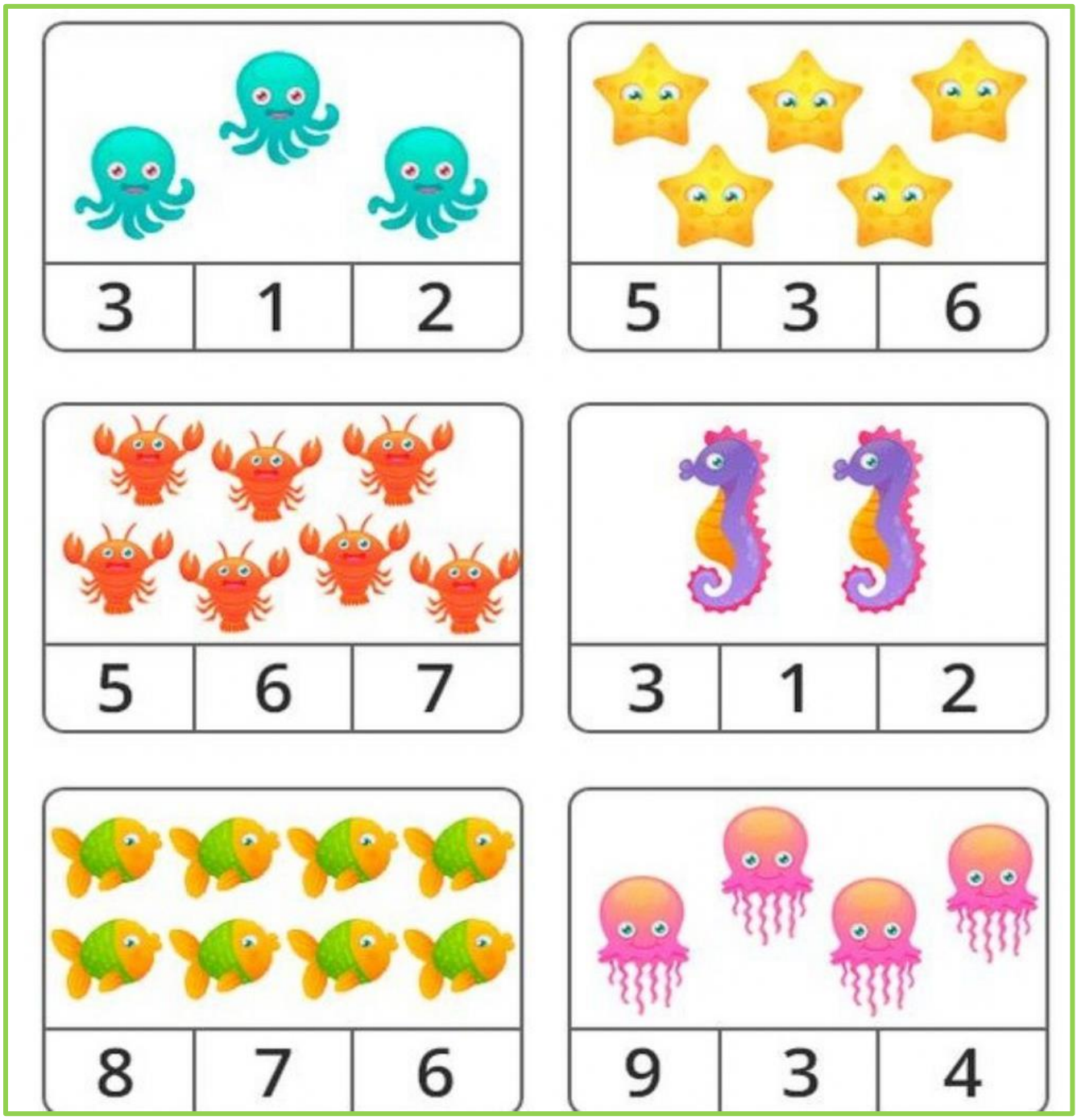

Cuenta las imágenes y elige el número correcto.

Actividad 10

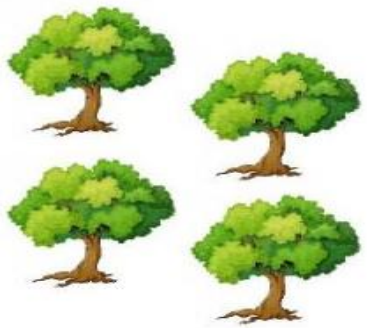

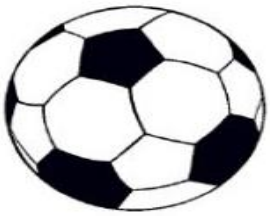

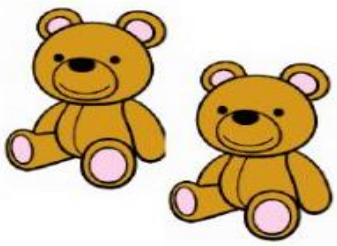

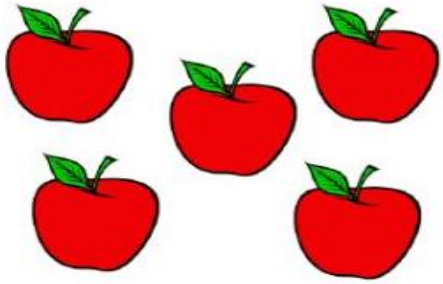

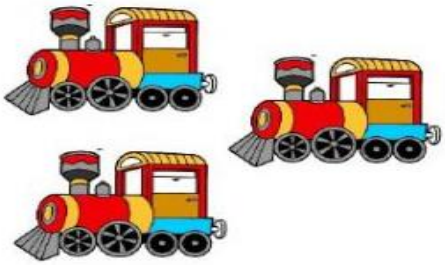

Une con una línea la imagen con el número según corresponda.

1

2

3

4

5

Actividad 12

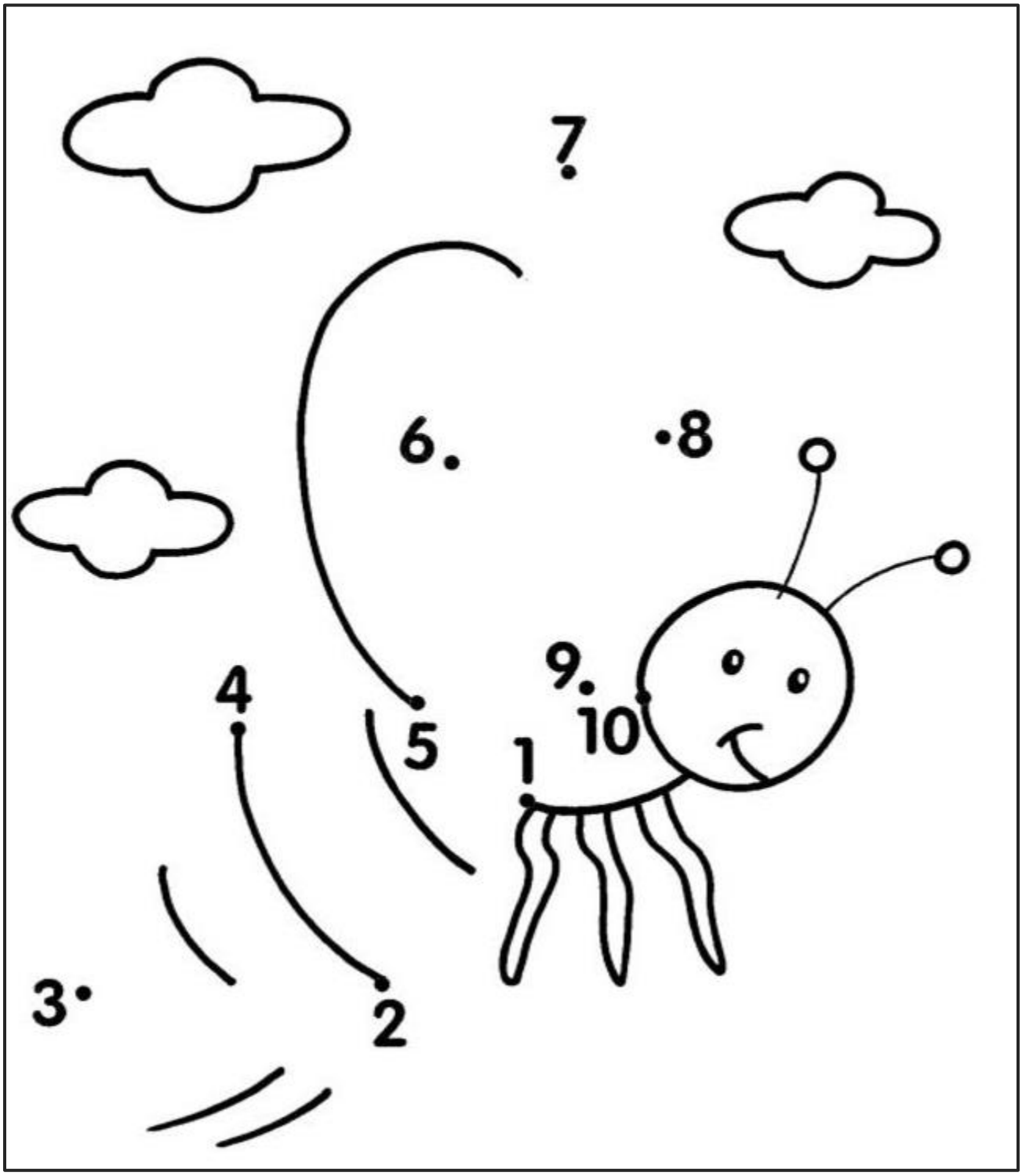

Une los números para completar la imagen y pinta.

Actividad 13

GUIAS DEL MINISTERIO PDF